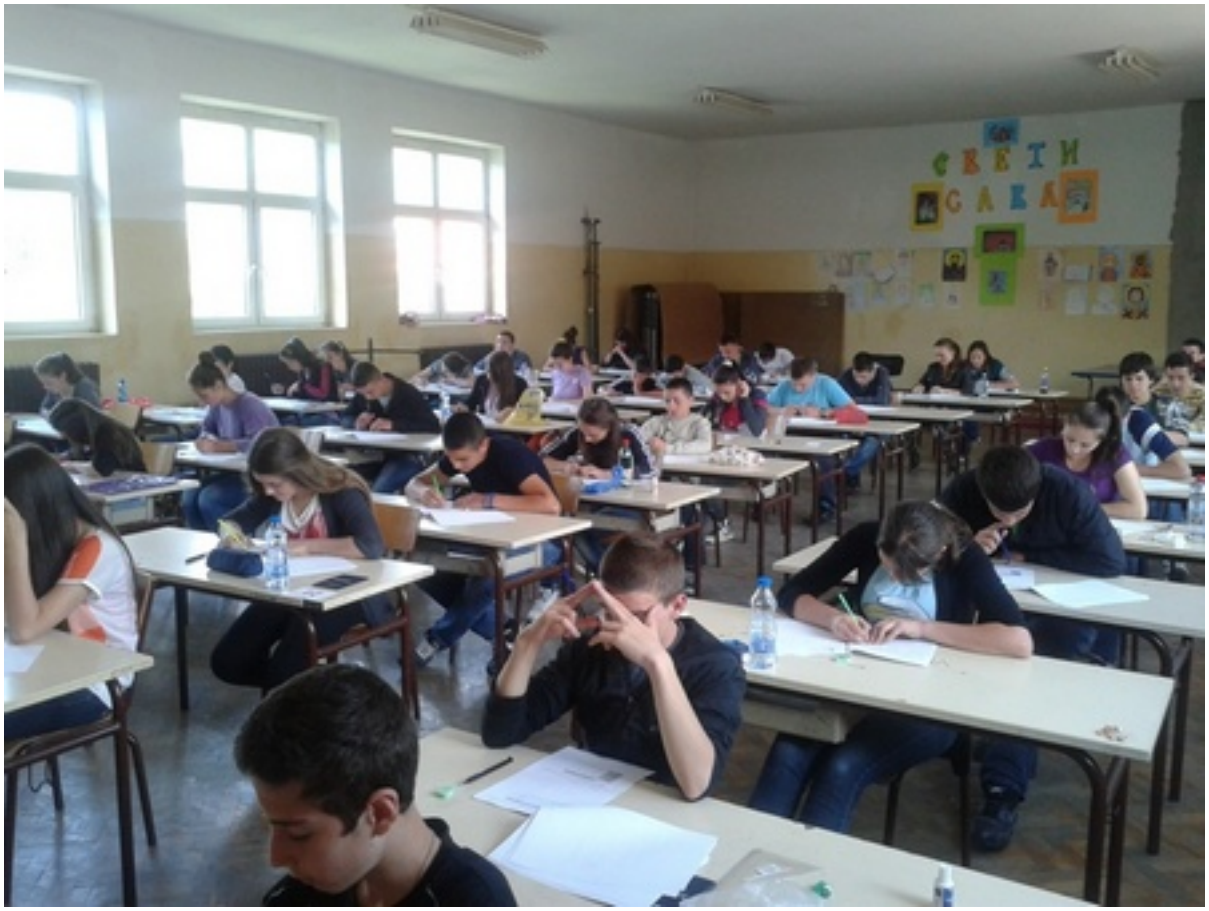

У просторији мале фискултурне сале, ученици 8. разреда полагали су данас пробни тест из српског и математике за завршни испит.

Тест из српског језика ученици су решавали од 8:00 сати, а тест из математике од 11:00 сати.

Република Србија
МИНИСТАРСТВО ПРОСВЕТЕ, НАУКЕ И ТЕХНОЛОШКОГ РАЗВОЈА
ЗАВОД ЗА ВРЕДНОВАЊЕ КВАЛИТЕТА ОБРАЗОВАЊА И ВАСПИТАЊА

ТЕСТ

МАТЕМАТИКА

школска 2012/2013. година

УПУТСТВО ЗА РАД

- Тест који треба да решиш има **20 задатака**. За рад је предвиђено **120 минута**.
- Задатке не мораш да радиш према редоследу којим су дати.
- Обрати пажњу да се задаци разликују по начину на који треба да даш одговор (дописивање, заокруживање, повезивање, подвлачење и друго).
- Током рада можеш да користиш графитну оловку, гумицу, лењир, троугао и шестар, али не и калкулатор.
- Коначне одговоре и поступак напиши **хемијском оловком**.
- Одговор који је написан само графитном оловком неће бити признат, као ни одговор који је прецртан.
- Немој ништа уписивати на овој и последњој страни, као ни у квадрат који се налази са десне стране задатка.
- Када завршиш тест, молимо те да попуниш упитник који се налази на претпоследњој страни.
- Ако завршиш раније, предај тест и тихо изађи.

Желимо ти много успеха на тесту!

[illegible] 20 задатака [illegible] ци

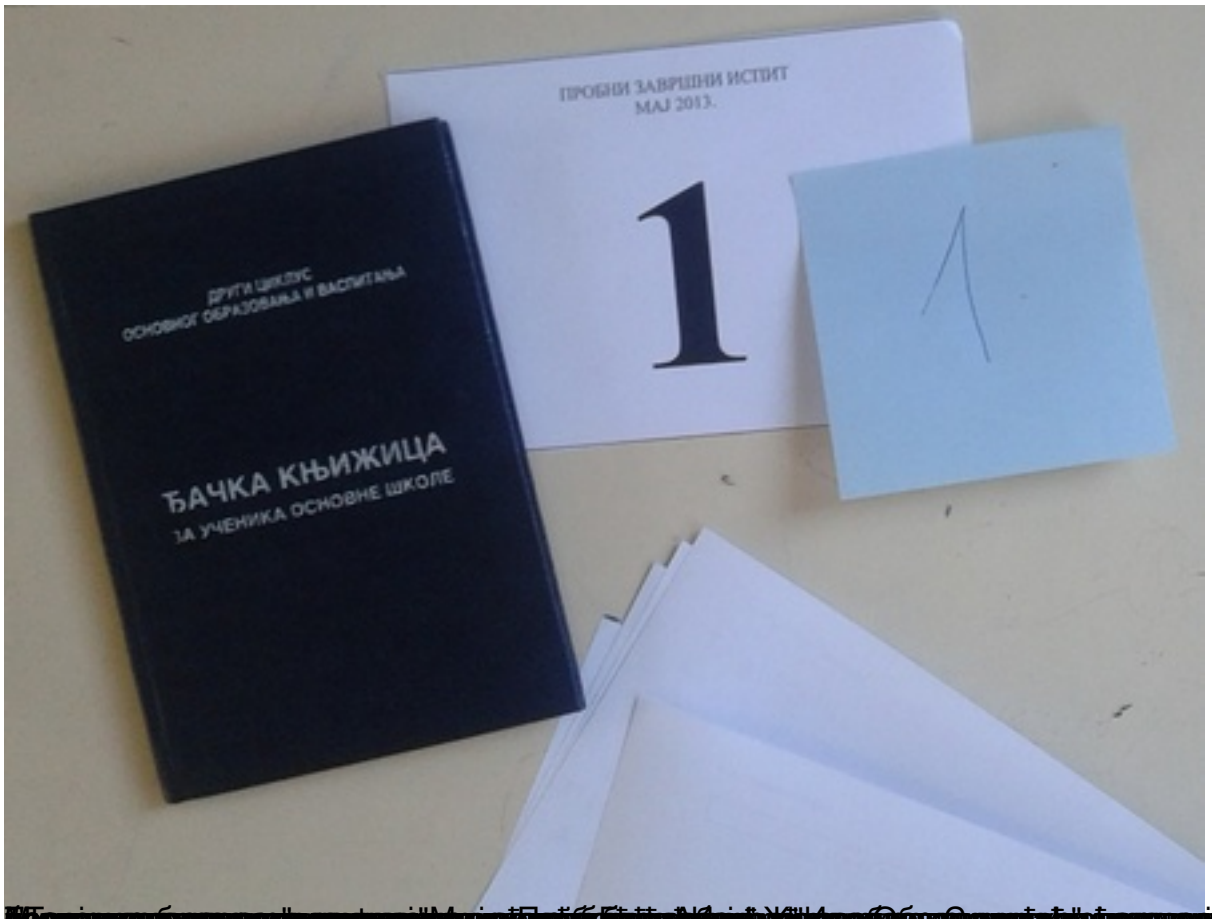

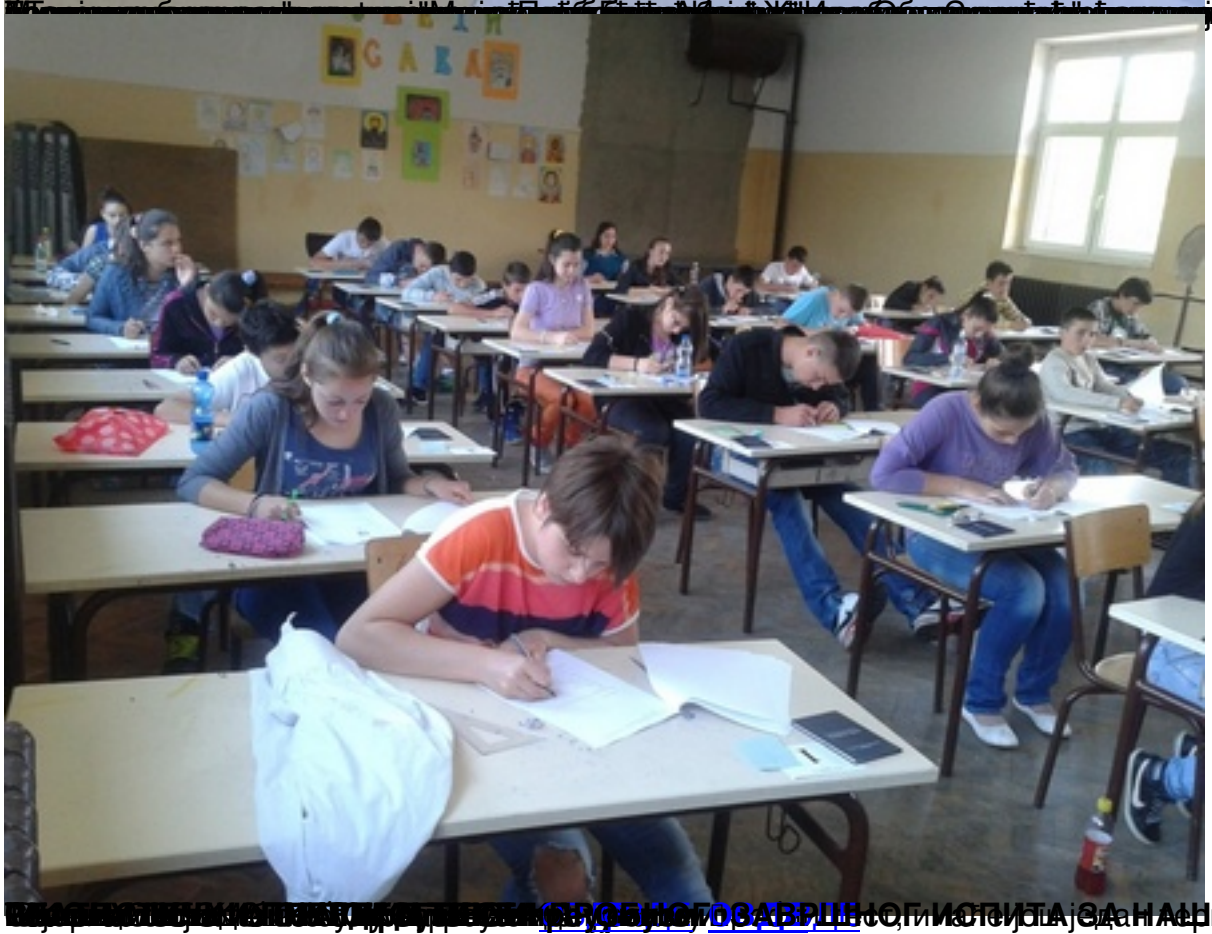

[illegible] ПРОБНОГ ЗАВРШНОГ ИСПИТА ЈЕ ДАНАС У [illegible] min, 18.

STATISTIČKI PRIKAZ REZULTATA TESTA PROBNOG ZAVRŠNOG ISPITA, 11. MAJ 2013. GODINE

SRPSKI JEZIK

Odeljenje 1

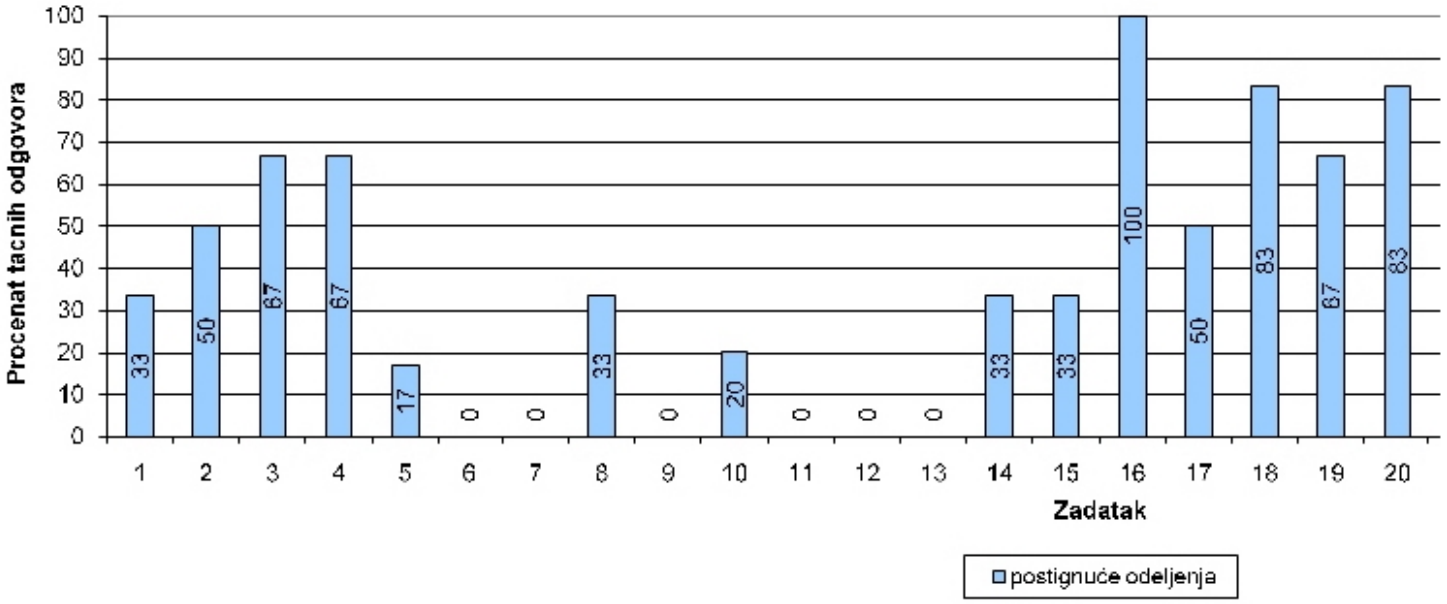

Odeljenje 2

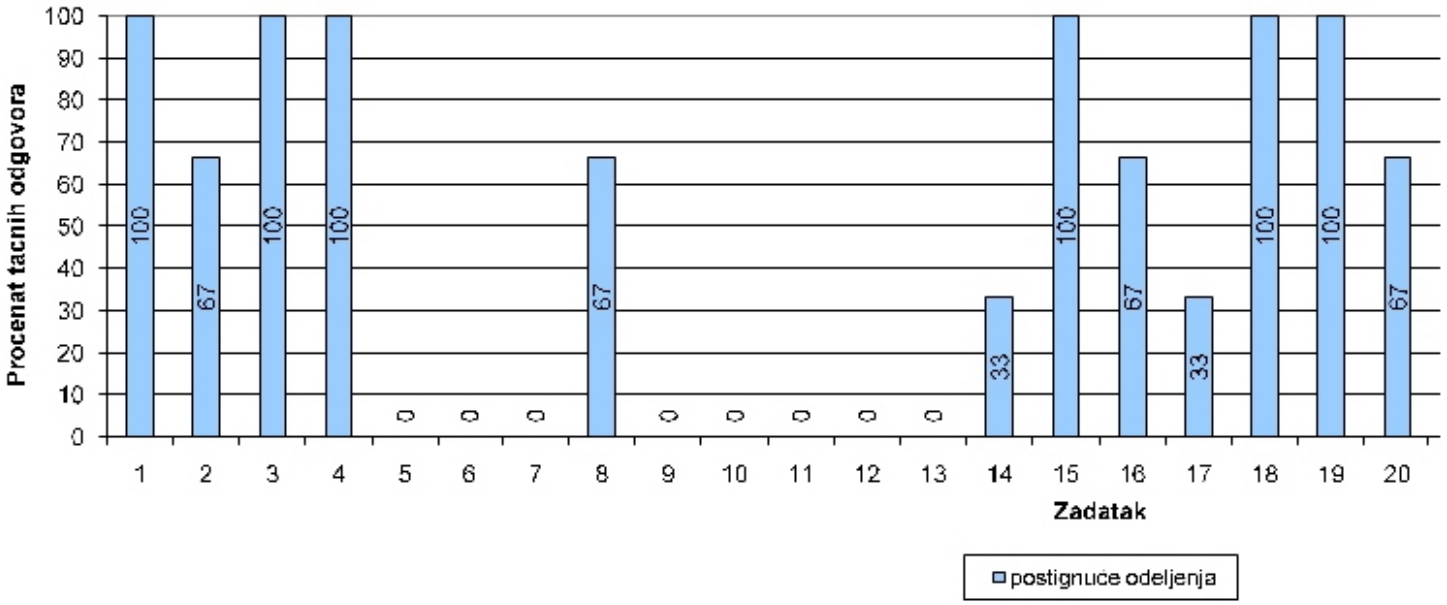

Škola

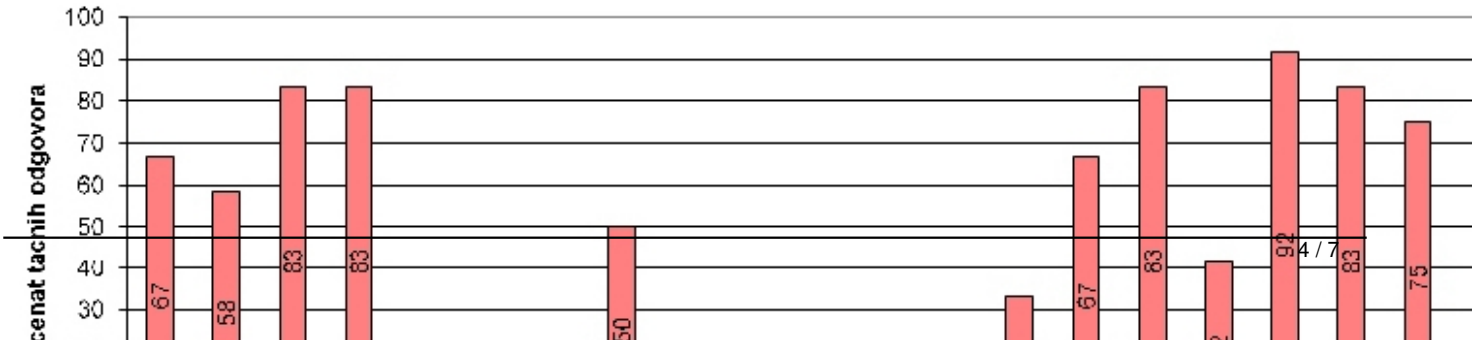

STATISTIČKI PRIKAZ REZULTATA TESTA PROBNOG ZAVRŠNOG ISPITA, 11. MAJ 2013. GODINE

MATEMATIKA

Odeljenje 1

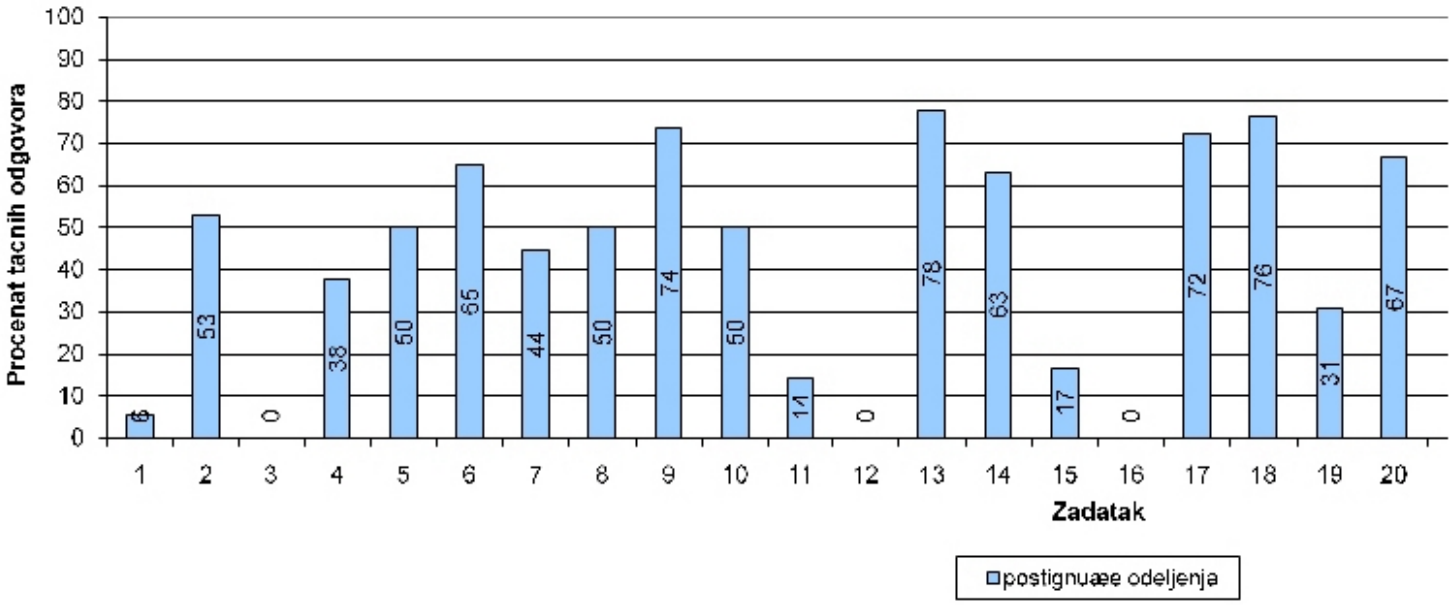

Odeljenje 2

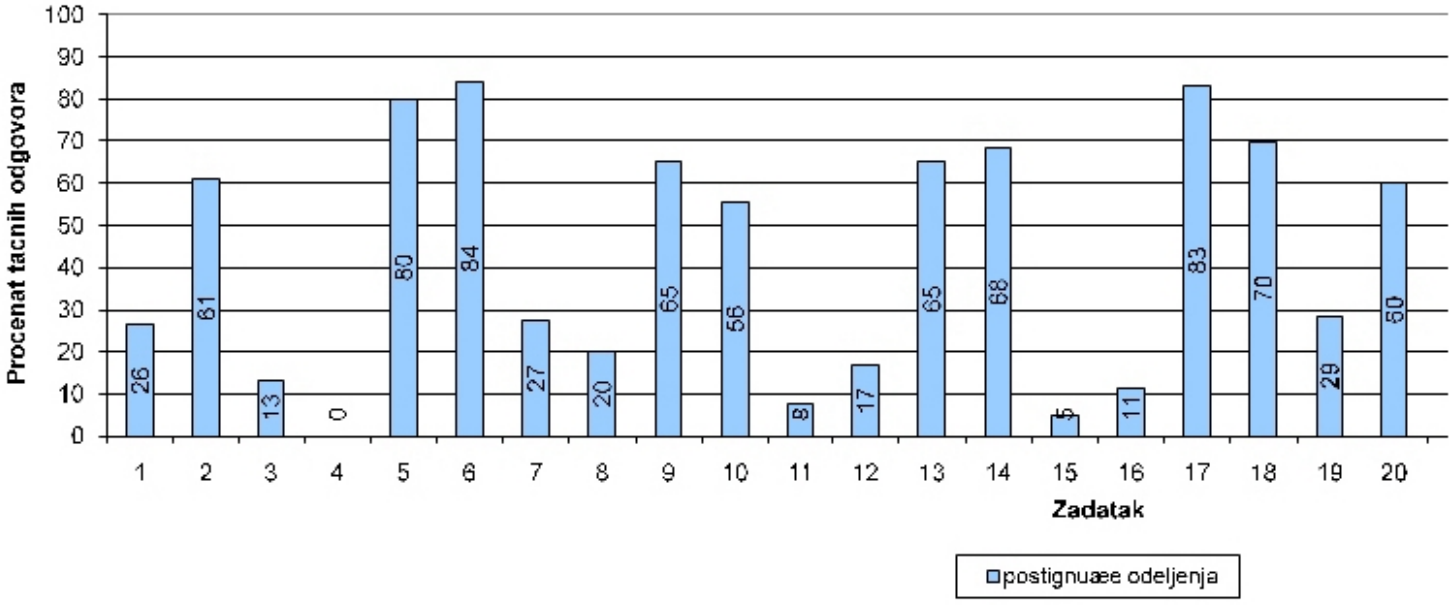

Škola

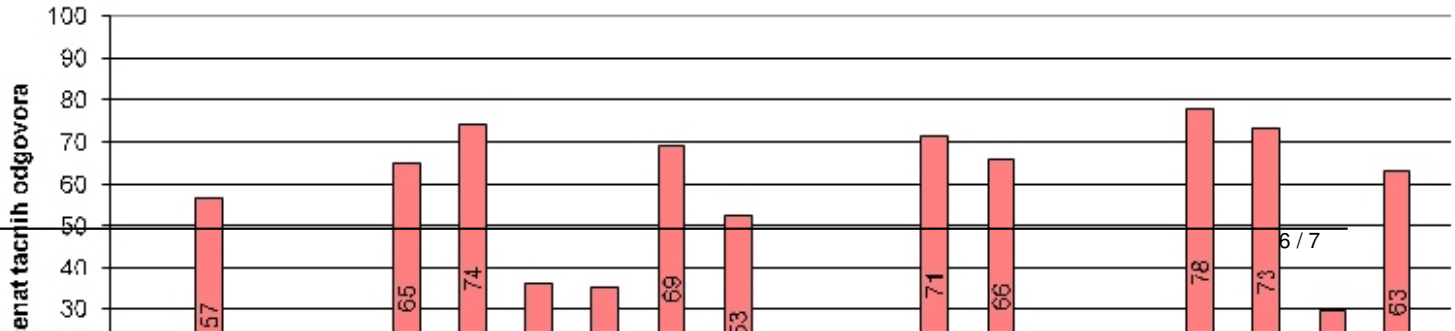